Soek jy 'n fantastiese tutor?

www.teachme2.com/matriek

Byeengebring deur

teachme2

Soek jy 'n fantastiese tutor? www.teachme2.com/matriek

basic education

Department:
Basic Education
REPUBLIC OF SOUTH AFRICA

NASIONALE SENIOR SERTIFIKAAT

GRAAD 12

WISKUNDIGE GELETTERDHEID V2

ADDENDUM

NOVEMBER 2021

Hierdie addendum bestaan uit 5 bladsye met 4 bylaes.

Kopiereg voorbehou

Soek jy 'n fantastiese tutor? www.teachme2.com/matriek

BYLAE A

VRAAG 2

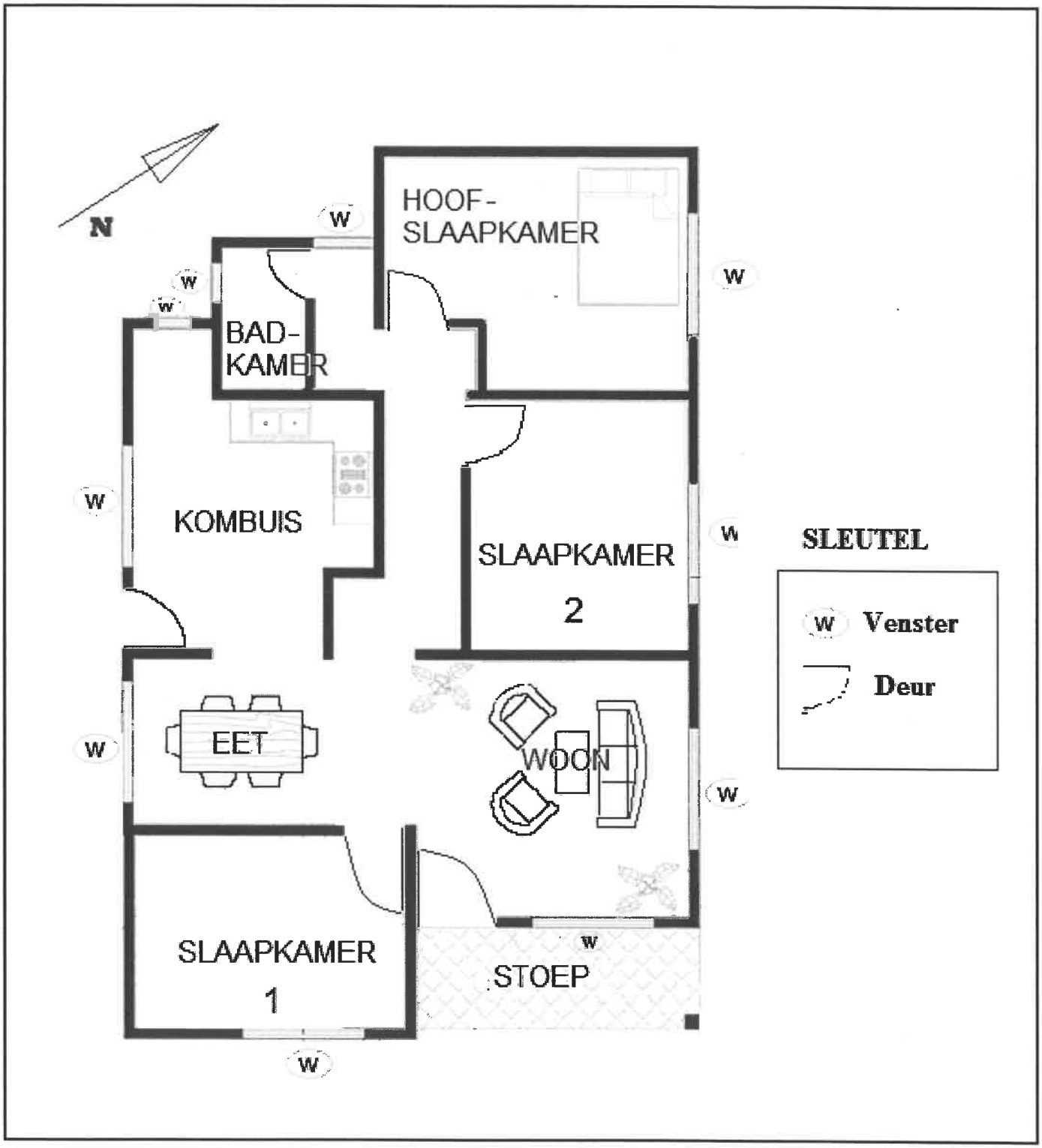

VLOERPLAN VAN 'N HUIS

BYLAE B

VRAAG 4.1

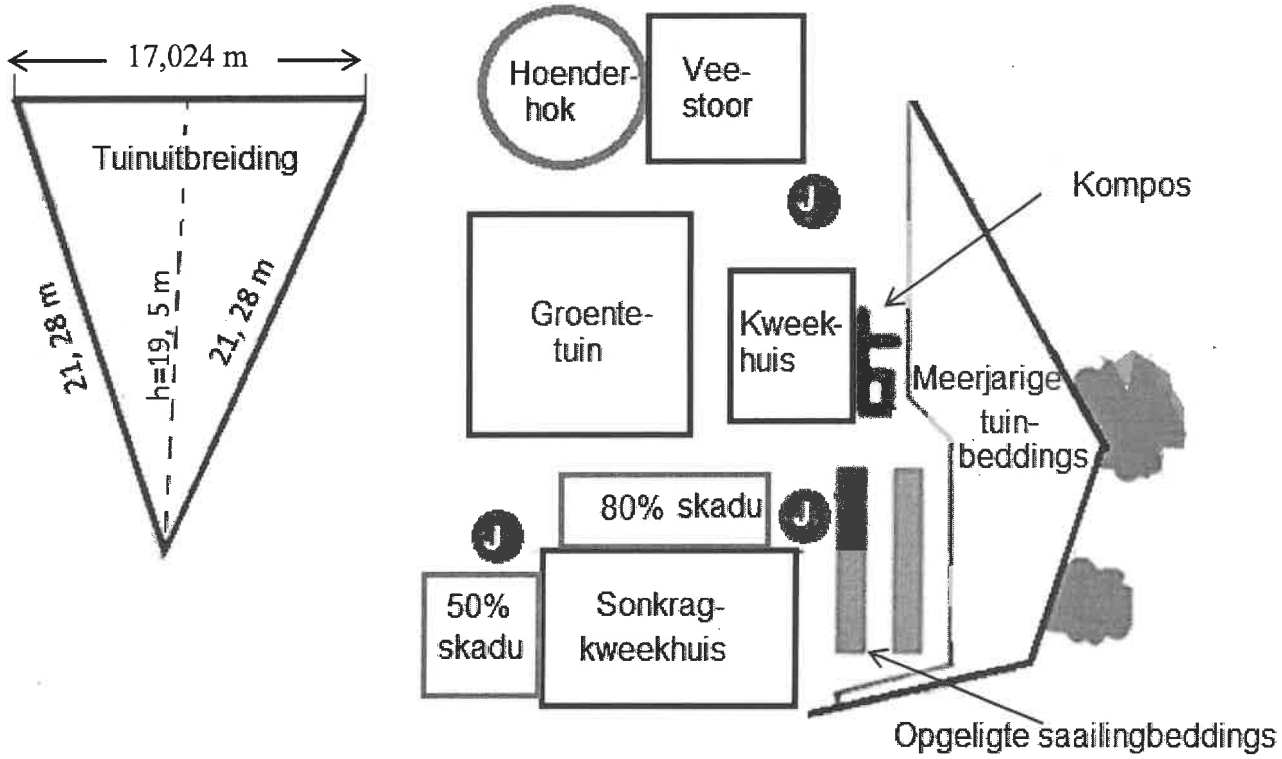

UITLEGPLAN VAN DIE PLAASWERF

Soek jy 'n fantastiese tutor? www.teachme2.com/matriek

Soek jy 'n fantastiese tutor? www.teachme2.com/matriek

BYLAE C

VRAAG 4.3.3

DIAGRAMME EN SOMMIGE INSTRUKSIES OM DIE STOEL AANMEKAAR TE SIT

KOLOM A	KOLOM B
(a) 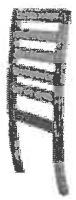	(i) Heg die spanstuk aan die voorste pote met gom en skroewe, soos getoon.
(b) 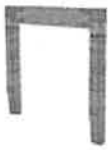	(ii) Heg die voorste pote aan die agterste pote met die spanstukke.
(c) 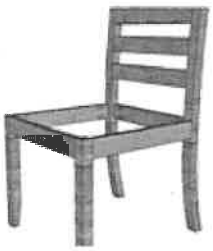	(iii) Maak die rugstukhortjies met gom en skroewe vas. Plaas die rugstukspanstuk op die pote soos getoon en heg dit met gom en skroewe vas.

BYLAE D

VRAAG 5.1

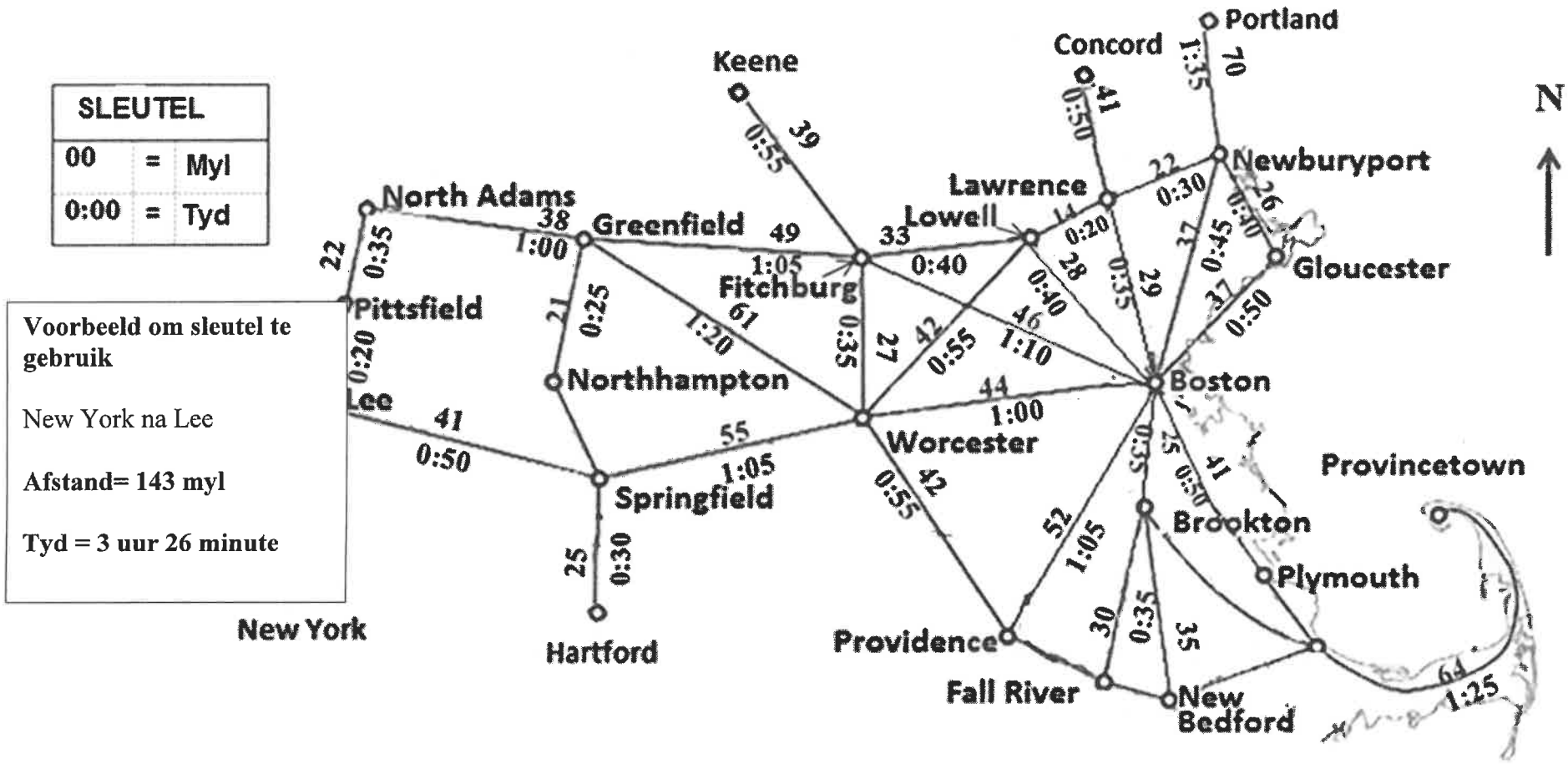

GEDEELTELIKE KAART VAN DIE VERENIGDE STATE VAN AMERIKA (VSA) WAT AFSTANDE (IN MYL) EN TYD (IN UUR EN MINUTE) TUSSEN VERSKILLENDE STEDE TOON

[Bron: Afp-cv.blogspot.com]

Soek jy 'n fantastiese tutor? www.teachme2.com/matriek